PHYSIQUE 534

Les forces SÉRIE 1

Les dessins suivants vous présentent des objets en marbre dans différentes situations, **dessine** et **nomme,** pour chacune des situations, les forces qui s'exercent sur ces objets.

Situation 1

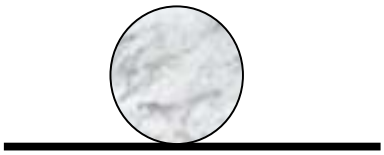

Situation 2

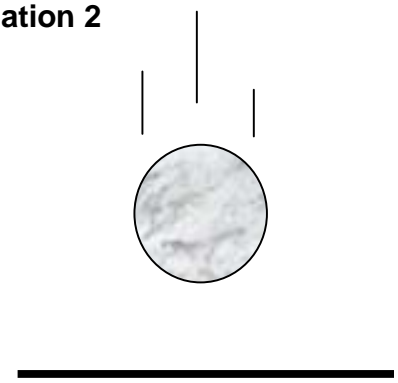

Situation 3

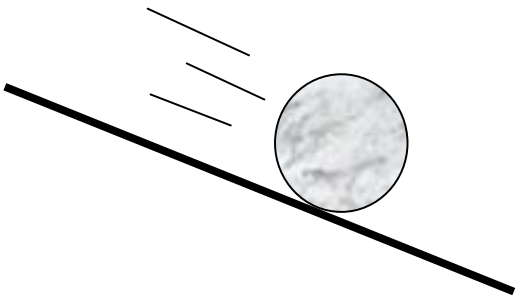

Situation 4

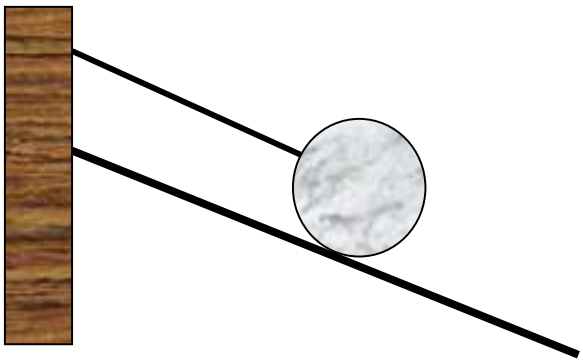

Situation 5

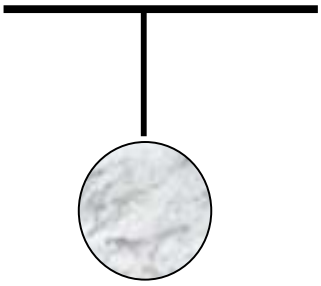

Situation 6

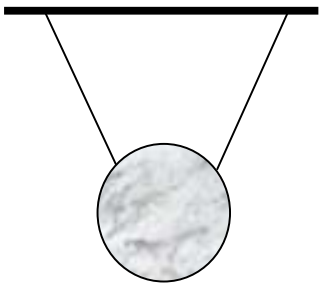

Situation 7

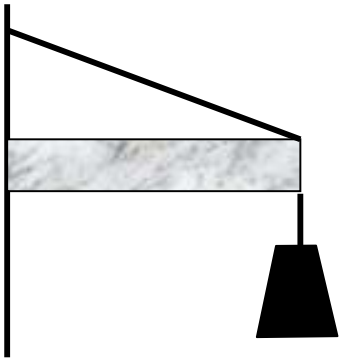